Le journal du Gers

Date de parution: Le samedi 27 février 2021 à 15h34

Article signé par: Pierre DUPOUY - Cathy GUILBAUD-DUPOUY

Adresse url de base: https://lejournaldugers.fr/index.php/article/47246-jouons-un-peu

Jouons un peu...

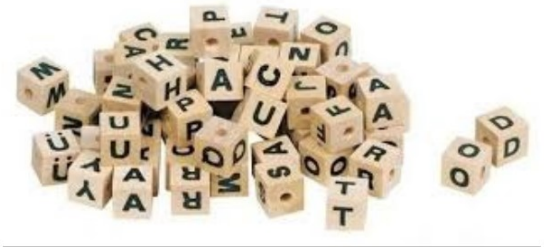

Jouons un peu...

Pour les jeux qui suivent, il va vous falloir vous montrer très attentifs !

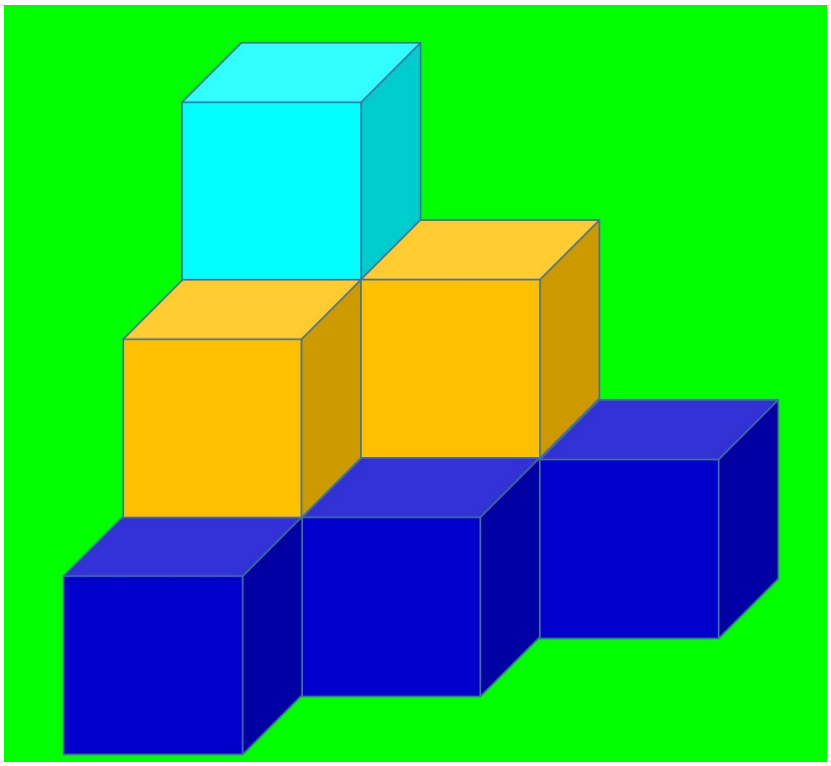

Combien comptez-vous de cubes ci-dessous?

Encore un jeu d'observation : combien d'animaux pouvez-vous compter dans le dessin ci-dessous?

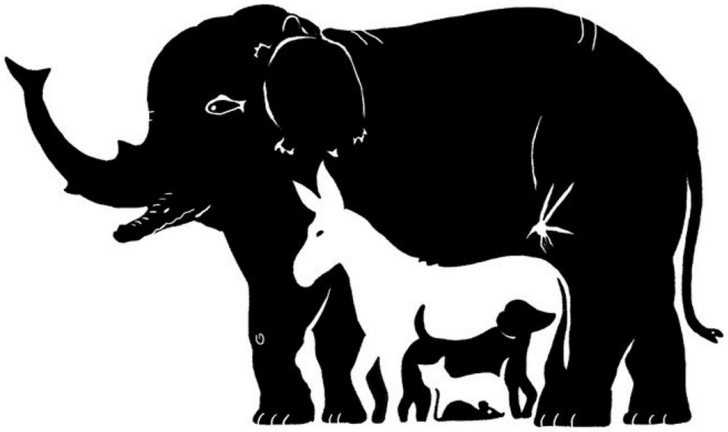

Quel chiffre doit figurer sous la vache?

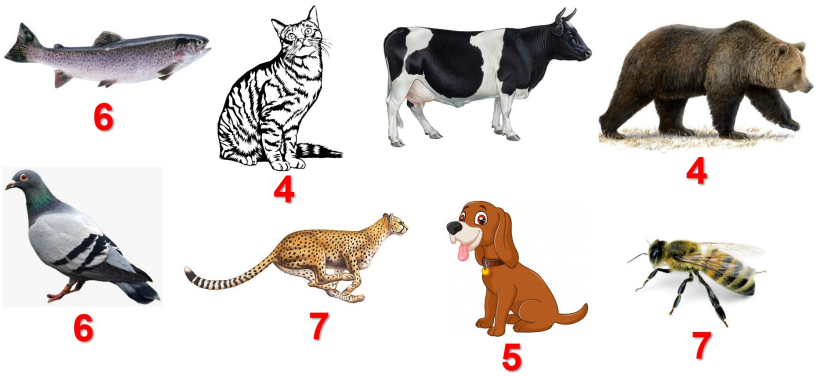

Et pour finir, saurez-vous trouver comment mettre 10 LAPINS dans 9 cases ?

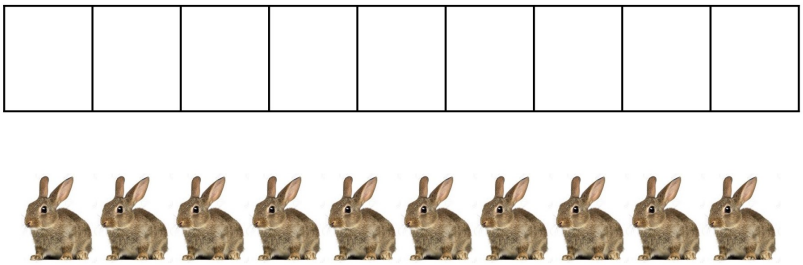

A mardi pour les solutions !